2. ETKİNLİK

Aşağıda verilen örüntülerin kuralını bulalım, sıradaki şekli boyayarak örüntüyü tamamlayalım.

Verilen örüntü	Sıradaki şekil
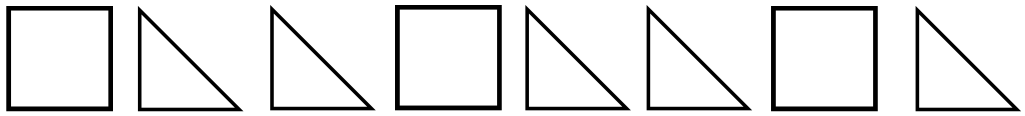	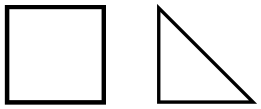
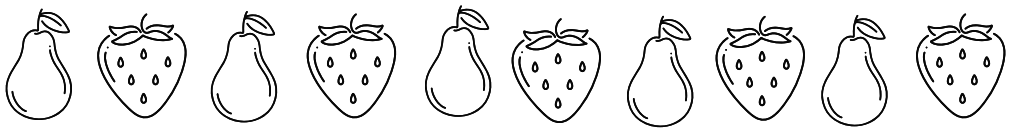	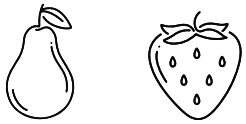
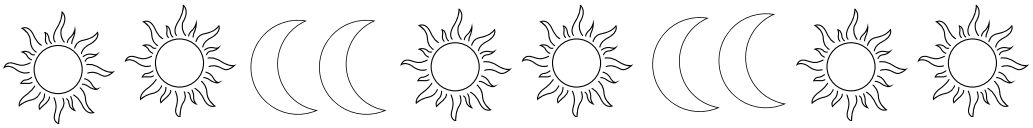	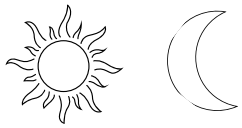
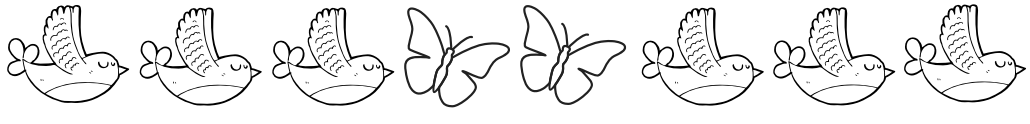	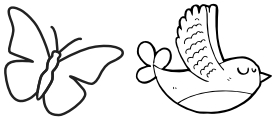
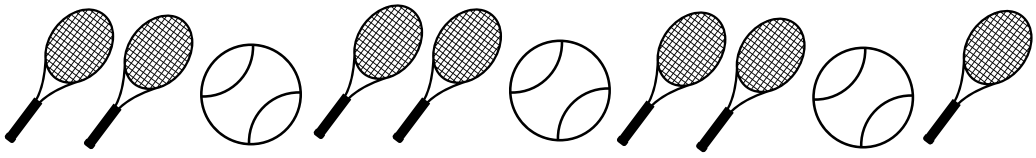	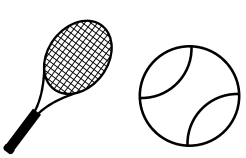
1 2 2 3 1 2 2 3 1 2 2 3 1 2	1 2 3
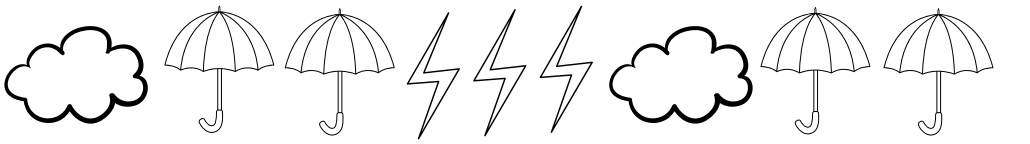	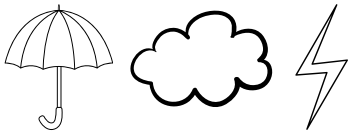
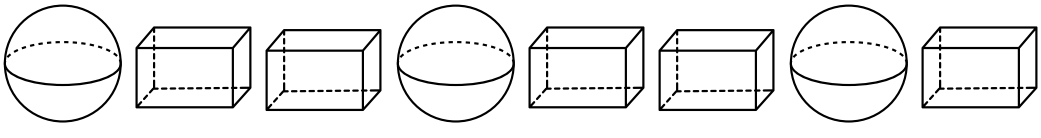	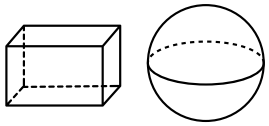
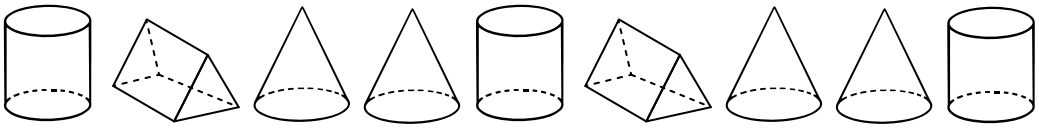	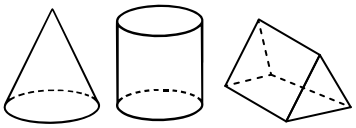
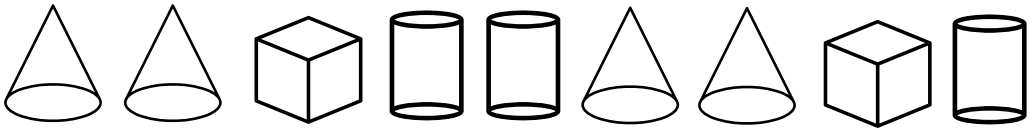	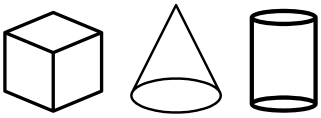

@esra_ogretmenimm